**Exercise 1**

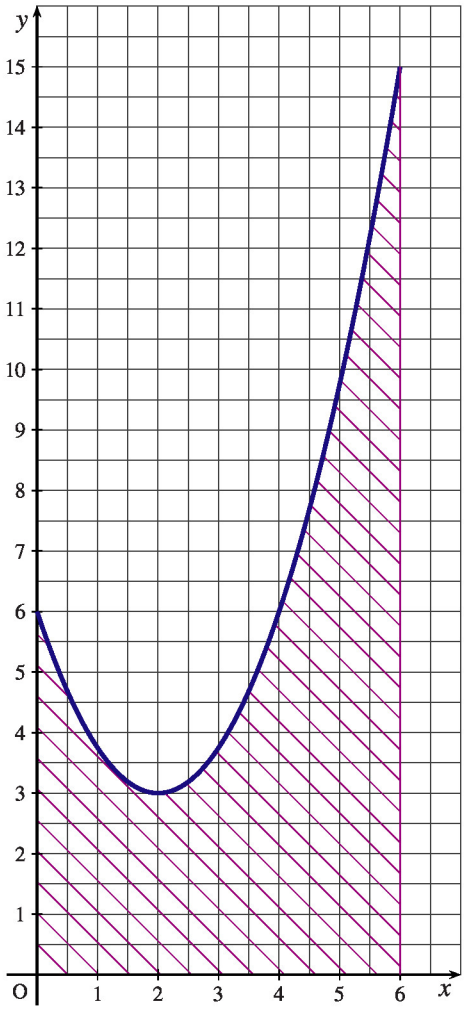

Calc. : ✓

On considère la fonction $f$ définie sur l'intervalle $[0;6]$ par :

$$f(x) = \frac{3}{4}x^2 - 3x + 6$$

La courbe $(C_f)$ ci-contre est représentative de la fonction $f$ dans un repère orthonormal du plan d'origine O.
La partie hachurée ci-contre est limitée par la courbe $(C_f)$, l'axe des abscisses, l'axe des ordonnées et la droite d'équation $x = 6$.

1. Calculer, en unités d'aire, l'aire $S$ de la partie hachurée.
2. On considère un point $M$ appartenant à la courbe $(C_f)$ d'abscisse $x$ avec $x \in [0;6]$.

   La parallèle à l'axe des ordonnées passant par $M$ coupe l'axe des abscisses en un point $H$.

   La parallèle à l'axe des abscisses passant par $M$ coupe l'axe des ordonnées en un point $K$.

   On appelle $R(x)$ l'aire, en unités d'aire, du rectangle $OHMK$.

   Prouver que, pour tout $x$ appartenant à l'intervalle $[0;6]$, $R(x) = 0,75x^3 - 3x^2 + 6x$.
3. On se propose de rechercher toutes les valeurs possibles de $x$ de l'intervalle $[0;6]$ telles que l'aire $R(x)$ du rectangle $OHMK$ soit égale à l'aire hachurée $S$.

   (a) Montrer que le problème précédent revient à résoudre l'équation $g(x) = 0$ où $g$ est la fonction définie sur l'intervalle $[0;6]$ par : $g(x) = 0,75x^3 - 3x^2 + 6x - 36$.

   (b) Étudier les variations de $g$ sur l'intervalle $[0;6]$ et dresser le tableau de variation de $g$.

   En déduire que l'équation $g(x) = 0$ admet sur l'intervalle $[0;6]$ une solution unique $\alpha$.

   Donner une valeur approchée de $\alpha$ au centième.

**Exercise 2**

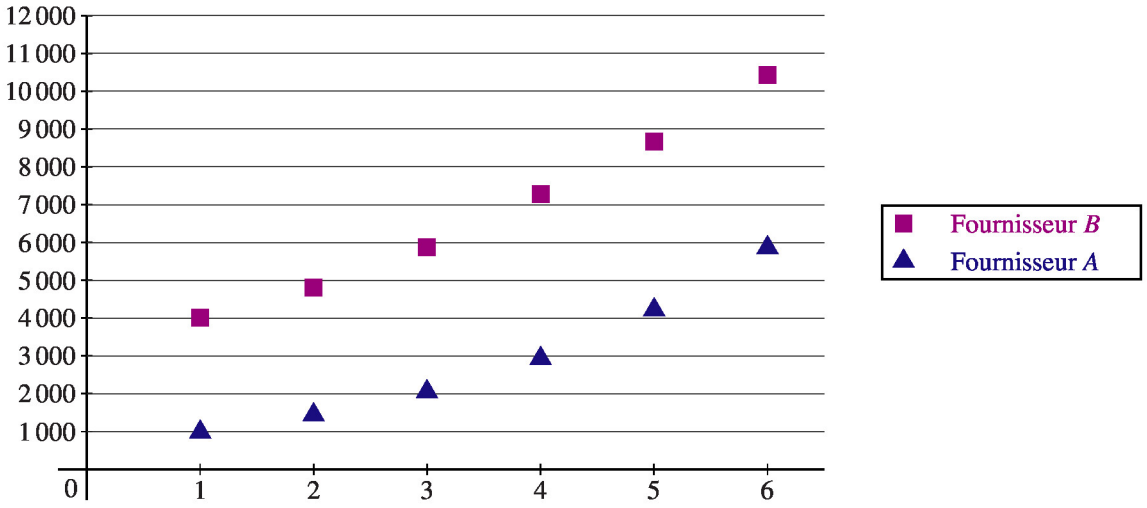

Calc. : ✓

Dans une ville, deux fournisseurs d'accès au réseau internet sont en concurrence.

Pour étudier l'évolution du nombre d'abonnés à ces deux fournisseurs $A$ et $B$, on a reporté dans le tableau suivant, à la fin de chaque année, le nombre total d'abonnés déclaré par chacun des deux fournisseurs.

| Année | 1999 | 2000 | 2001 | 2002 | 2003 | 2004 |
|---|---|---|---|---|---|---|
| Rang $x_i$ de l'année | 1 | 2 | 3 | 4 | 5 | 6 |
| Nombre total $y_i$ d'abonnés par le fournisseur $A$ | 975 | 1 443 | 2 049 | 2 930 | 4 220 | 5 850 |
| Nombre total $t_i$ d'abonnés par le fournisseur $B$ | 4 012 | 4 813 | 5 872 | 7 281 | 8 664 | 10 432 |

1. Recopier les deux dernières lignes du tableau suivant en les complétant.
   On détaillera chacun des quatre calculs et on arrondira les résultats à l'entier le plus proche.

| | Augmentation du nombre d'abonnés entre 1999 et 2004 | Pourcentage d'augmentation du nombre d'abonnés entre 1999 et 2004 | Pourcentage **annuel moyen** d'augmentation du nombre d'abonnés entre 1999 et 2004 |
|---|---|---|---|
| Fournisseur A | ... | 500 % | ... % |
| Fournisseur B | 6 420 | ... % | ... % |

2. (a) L'allure du nuage de points associé à la série statistique $(x_i; y_i)$ permet d'envisager un ajustement exponentiel.
   On pose $Y_i = \ln(y_i)$.
   Écrire une équation de la droite $(d)$ d'ajustement de $Y$ en $x$ par la méthode des moindres carrés.
   *Les calculs seront faits avec la calculatrice (sans justification) et les résultats finaux seront arrondis au millième.*

   (b) En utilisant cet ajustement, donner une estimation du nombre d'abonnés au fournisseur $A$ en 2006.

3. L'allure du nuage de points associé à la série statistique $(x_i; t_i)$ permet d'envisager un ajustement exponentiel.
   En posant $T_i = \ln(t_i)$, on obtient, par la méthode des moindre carrés, une équation de la droite $(\Delta)$ d'ajustement de $T$ en $x$ sous la forme : $T = 0,193x + 8,102$ (ce résultat est admis).
   En utilisant cet ajustement, donner une estimation du nombre d'abonnés au fournisseur $B$ en 2006.

4. En supposant que les ajustements précédents restent pertinents, préciser l'année à partir de laquelle le nombre d'abonnés au fournisseur $A$ dépassera le nombre d'abonnés au fournisseur $B$.
   Justifier.

**Exercise 3**

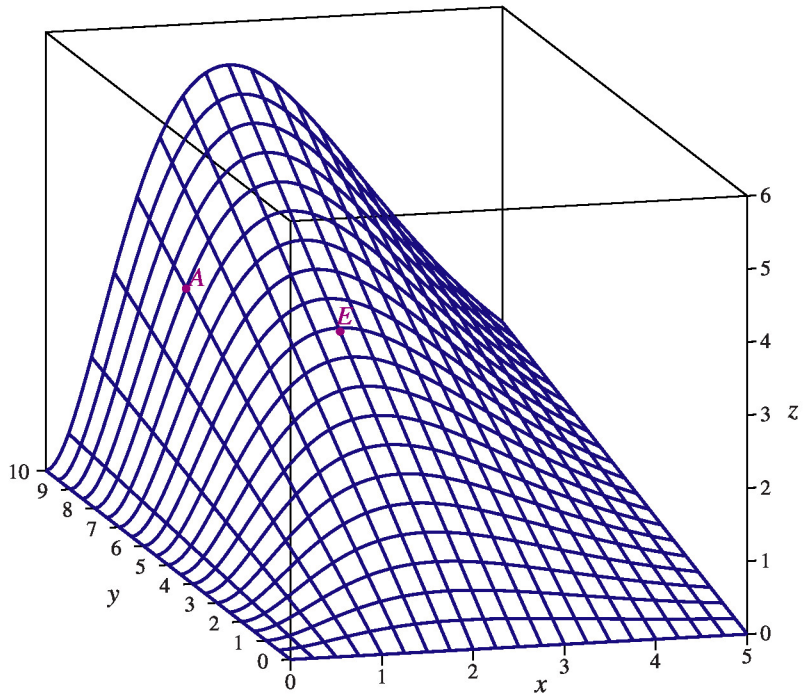

Calc. : ✓

Le bénéfice $B$ d'une entreprise dépend à la fois des investissements et de la production.

On appelle $x$ le montant des investissements en millions d'euros et $y$ la quantité produite en milliers d'unités. On admet que le bénéfice $B$ de cette entreprise, exprimé en millions d'euros, est modélisé par la fonction $B$ définie par $B(x; y) = x^2 y e^{-x}$.

Voici une vue de la surface $(S)$ d'équation $z = x^2 y e^{-x}$, avec $x$ élément de l'intervalle $[0; 5]$ et $y$ élément de l'intervalle $[0; 10]$, dans un repère orthogonal de l'espace.

1. Déterminer par lecture graphique le montant des investissements et la valeur de la production qui permettent d'obtenir un bénéfice maximal quand $x$ appartient à l'intervalle $[0; 5]$ et $y$ appartient à l'intervalle $[0; 10]$. Calculer la valeur correspondante de ce bénéfice.
2. (a) Sur la figure ci-dessus, on a placé le point $A$ appartenant à la surface $(S)$, ayant pour abscisse $x_A = 1$ et pour ordonnée $y_A = 8$. Calculer la troisième coordonnée $z_A$ du point $A$.

   (b) Sur la figure ci-dessus, on a placé le point $E$ appartenant à la surface $(S)$, ayant pour abscisse $x_E = 2$ et pour troisième coordonnée $z_E = z_A$. Calculer la valeur exacte $y_E$ de l'ordonnée du point $E$.
3. Quelle est la nature de l'intersection de la surface $(S)$ avec le plan d'équation $x = 1$ ? Justifier.

   Tracer cette intersection dans un plan muni d'un repère orthonormal d'unité graphique 1 cm, $y$ appartenant à l'intervalle $[0; 10]$. Déterminer, à l'euro près, le montant en euros du bénéfice maximal réalisé par l'entreprise quand le montant des investissements est fixé à 1 million d'euros.
4. Déterminer une équation de la courbe d'intersection de la surface $(S)$ avec le plan d'équation $y = 10$. Expliquer alors comment retrouver le résultat de la question 1.

**Exercise 4**

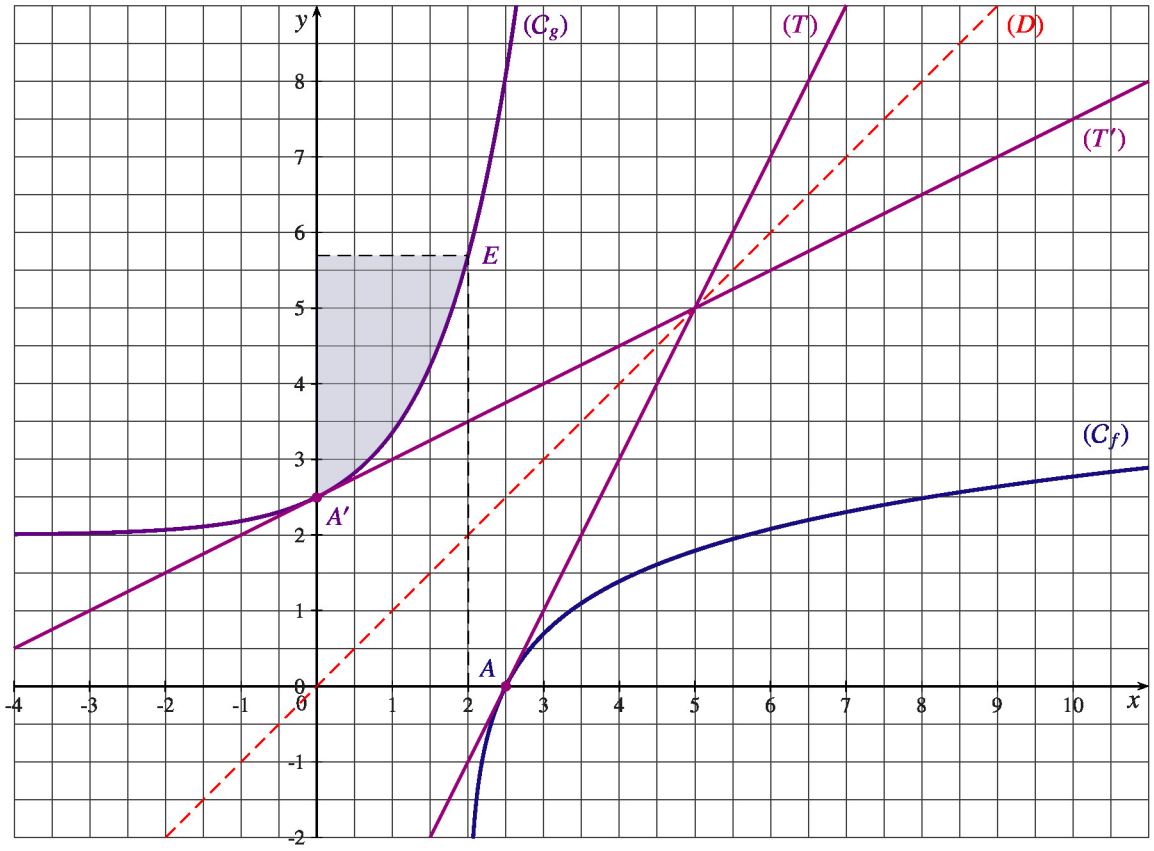

Calc. : ✓

On considère la fonction $f$ définie sur l'intervalle $]2;+\infty[$ par : $f(x) = \ln(2x-4)$.
On appelle $(C_f)$ la courbe tracée ci-dessous, représentative de $f$ dans un repère orthonormal.

1. (a) Déterminer $\lim\limits_{x\to+\infty} f(x)$ et $\lim\limits_{x\to 2} f(x)$. Que peut-on en déduire pour la courbe $(C_f)$ ?

   (b) Étudier le sens de variation de $f$ sur l'intervalle $]2;+\infty[$ et dresser son tableau de variations.

   (c) La courbe $(C_f)$ coupe l'axe des abscisses au point $A$. Quelles sont les coordonnées exactes de $A$ ?

   (d) Déterminer une équation de la droite $(T)$ tangente en $A$ à la courbe $(C_f)$.

2. Sur la figure ci-dessus, on a tracé la courbe $(C_f)$, le point $A$, la droite $(T)$ et la droite $(D)$ d'équation $y = x$.
   Par la symétrie axiale d'axe $(D)$, la courbe $(C_f)$ se transforme en une courbe $(C_g)$ représentative d'une fonction $g$ définie dans $\mathbb{R}$.
   On admet que, pour tout $x$ réel, $g(x)$ s'écrit sous la forme $g(x) = a + be^x$ où $a$ et $b$ sont deux nombres réels.
   La courbe $(C_g)$ ainsi construite passe par le point $A'$ image de $A$ par la symétrie d'axe $(D)$.
   De plus, la courbe $(C_g)$ admet au point $A'$ une tangente $(T')$ qui est l'image de la droite $(T)$ par la symétrie d'axe $(D)$.

   (a) Donner, sans justification, le coefficient directeur de la droite $(T')$.

   (b) Calculer $a$ et $b$ en justifiant soigneusement les calculs.

   (c) Calculer l'ordonnée exacte du point $E$ appartenant à $(C_g)$ et ayant pour abscisse 2.

   (d) Quelles sont les coordonnées du point $E'$ image de $E$ par la symétrie d'axe $(D)$ ?

3. (a) Calculer la valeur exacte de $\displaystyle\int_0^2 \left(2 + \frac{1}{2}e^x\right) dx$.

   (b) En déduire l'aire $\mathcal{A}$, en unités d'aire, du domaine hachuré défini par la courbe $(C_g)$, l'axe des ordonnées et la droite parallèle à l'axe des abscisses passant par $E$. On demande la valeur exacte du résultat.

   (c) Expliquer comment on peut en déduire, sans faire de calculs, la valeur exacte de $\displaystyle\int_{\frac{5}{2}}^{2+\frac{1}{2}e^2} f(x)\,dx$.